Comprende y contesta

Comprende y contesta

A

10	*1
6	7
2	3
8	9
4	5

B

5	6
1	2
9	10
3	4
7	8